1

1.

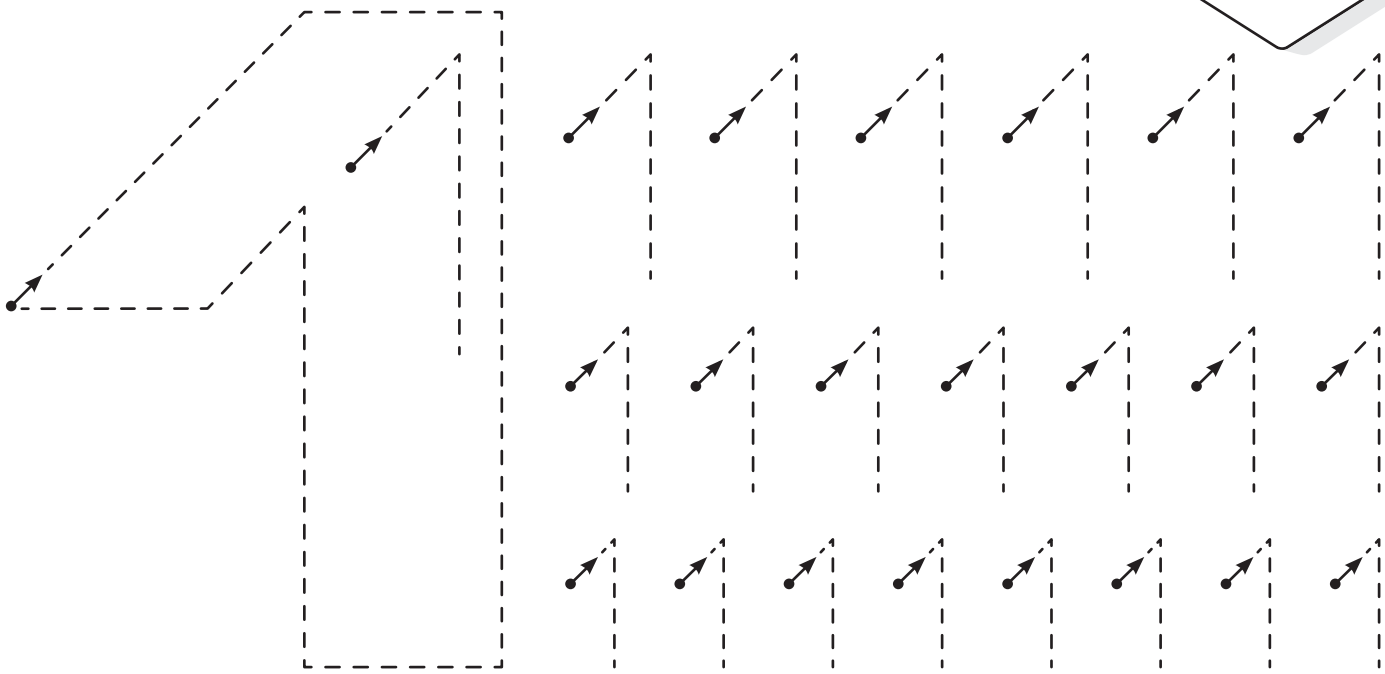

Išmok rašyti 1. Pradėk nuo taško.

2.

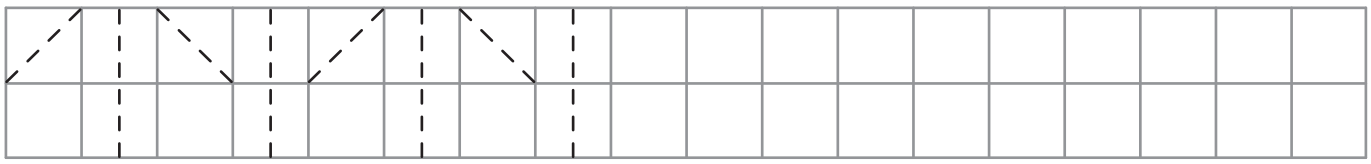

Pabaik piešti eilutę.

3.

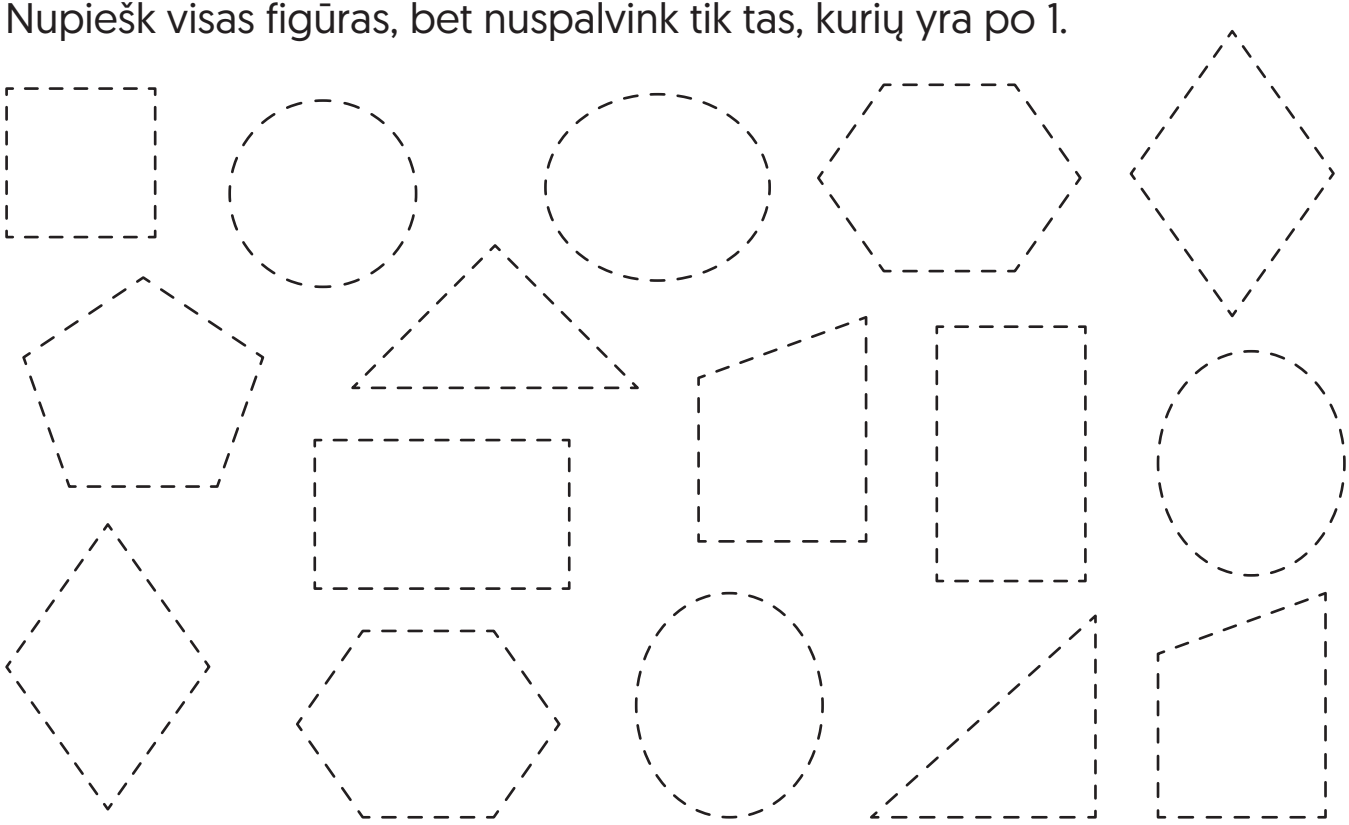

Nupiešk visas figūras, bet nuspalvink tik tas, kurių yra po 1.

2

1.

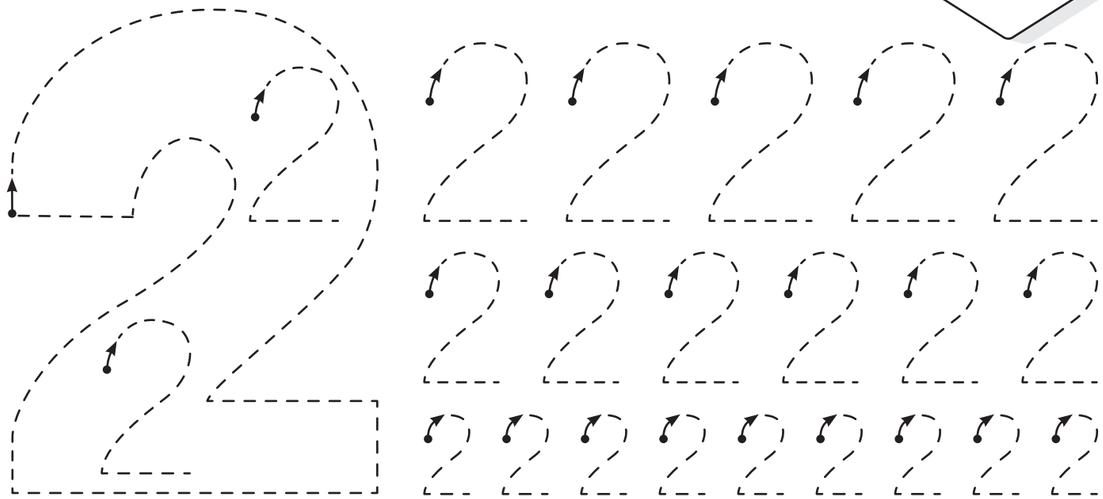

Išmok rašyti 2. Pradėk nuo taško.

2.

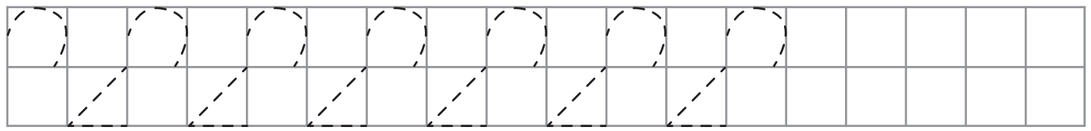

Pabaik piešti eilutę.

3.

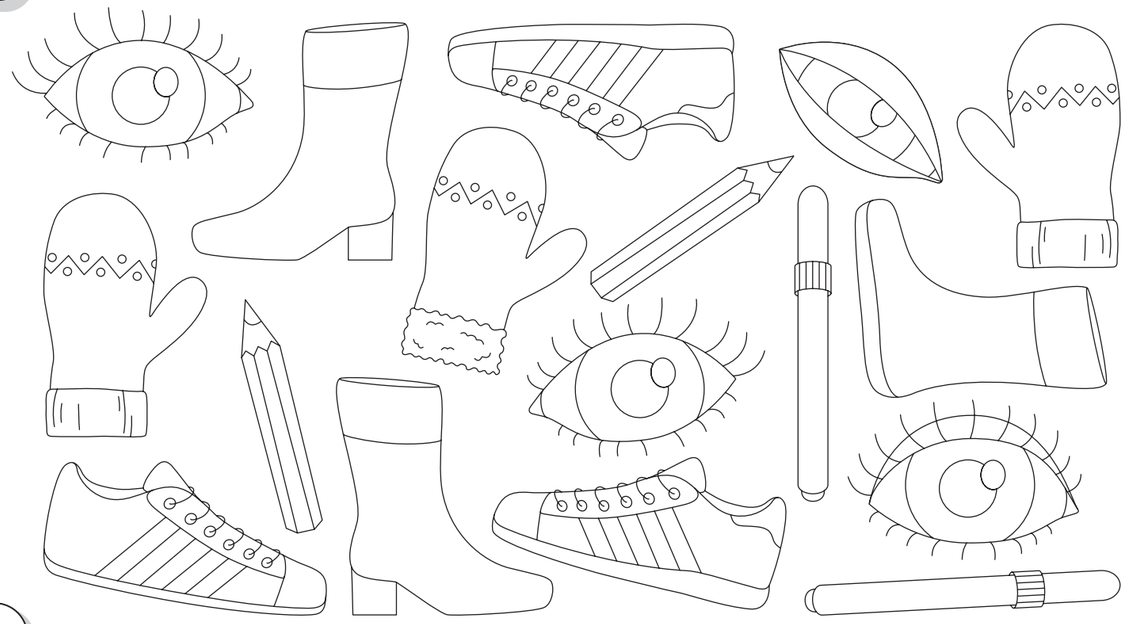

Surask ir sujunk vienodus daiktus į porą ir vienodai nuspalvink.

3

1.

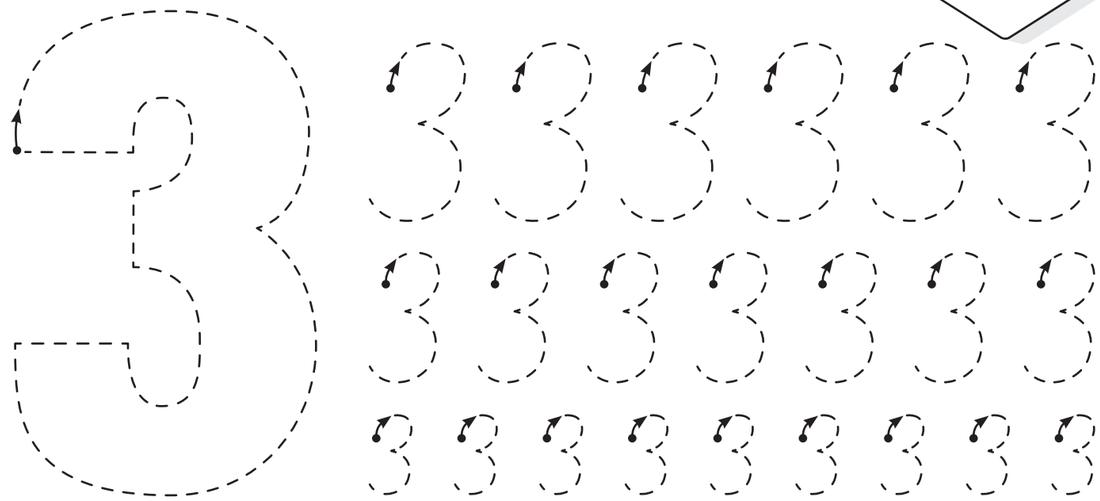

Išmok rašyti 3. Pradėk nuo taško.

2.

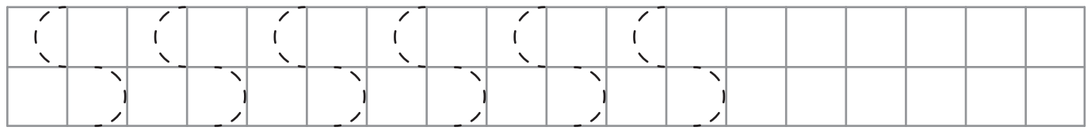

Pabaik piešti eilutę.

3.

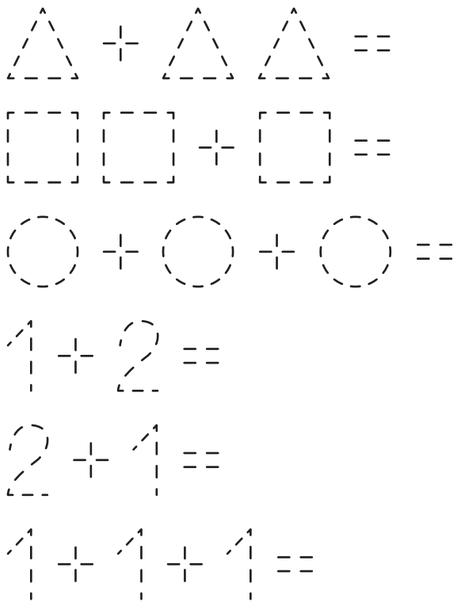

Suskaičiuok, nupiešk ir parašyk.